פעילויות חשבוניות
לאביב שעומד בפתח

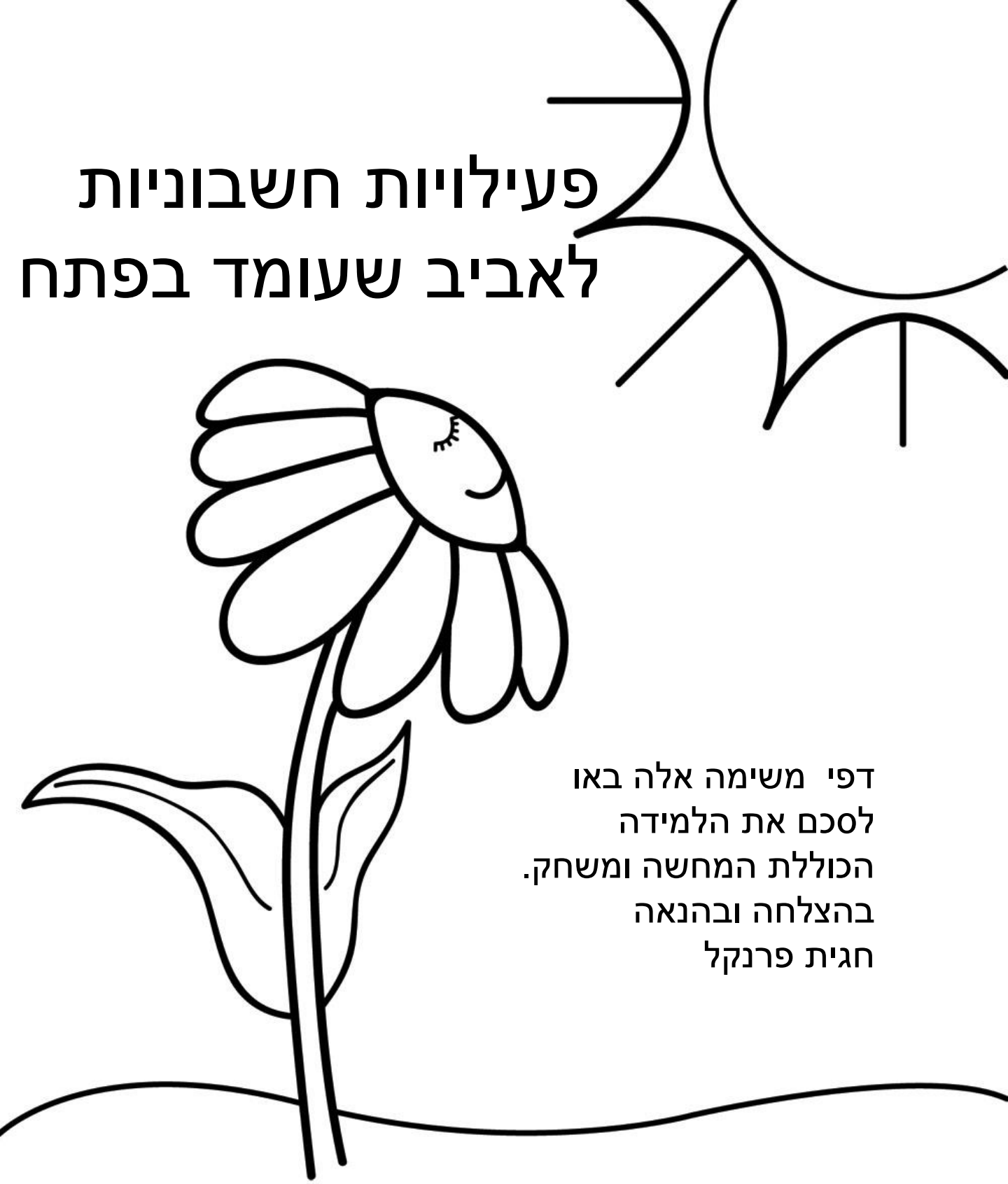

דפי משימה אלה באו
לסכם את הלמידה
הכוללת המחשה ומשחק.
בהצלחה ובהנאה
חגית פרנקל

כתבו בעלי הכותרת מספרים גדולים או קטנים מהמספר שבאבקנים

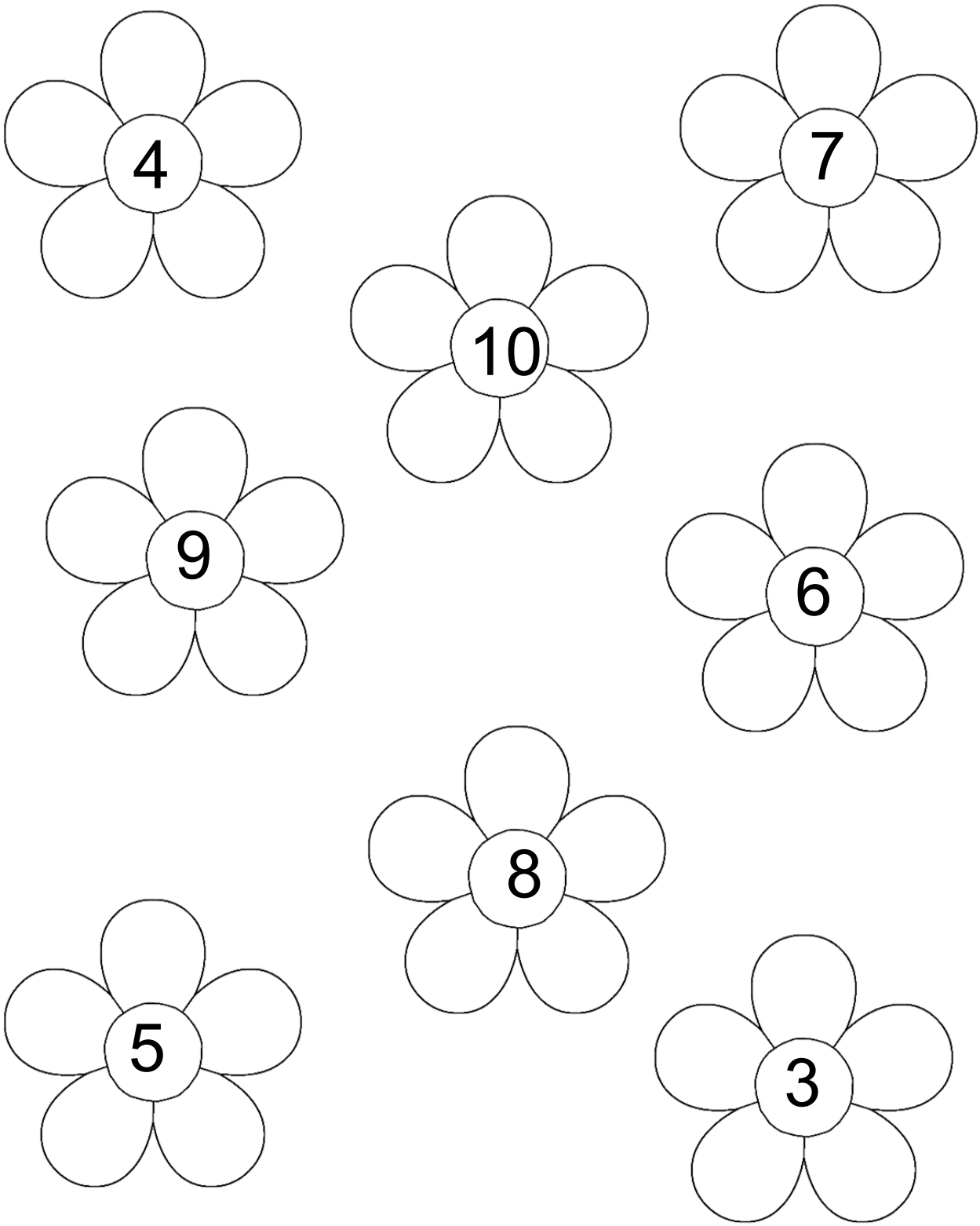

הרכב מספר 6- מתחו קו בין כל שני פרחים שסכומם 6

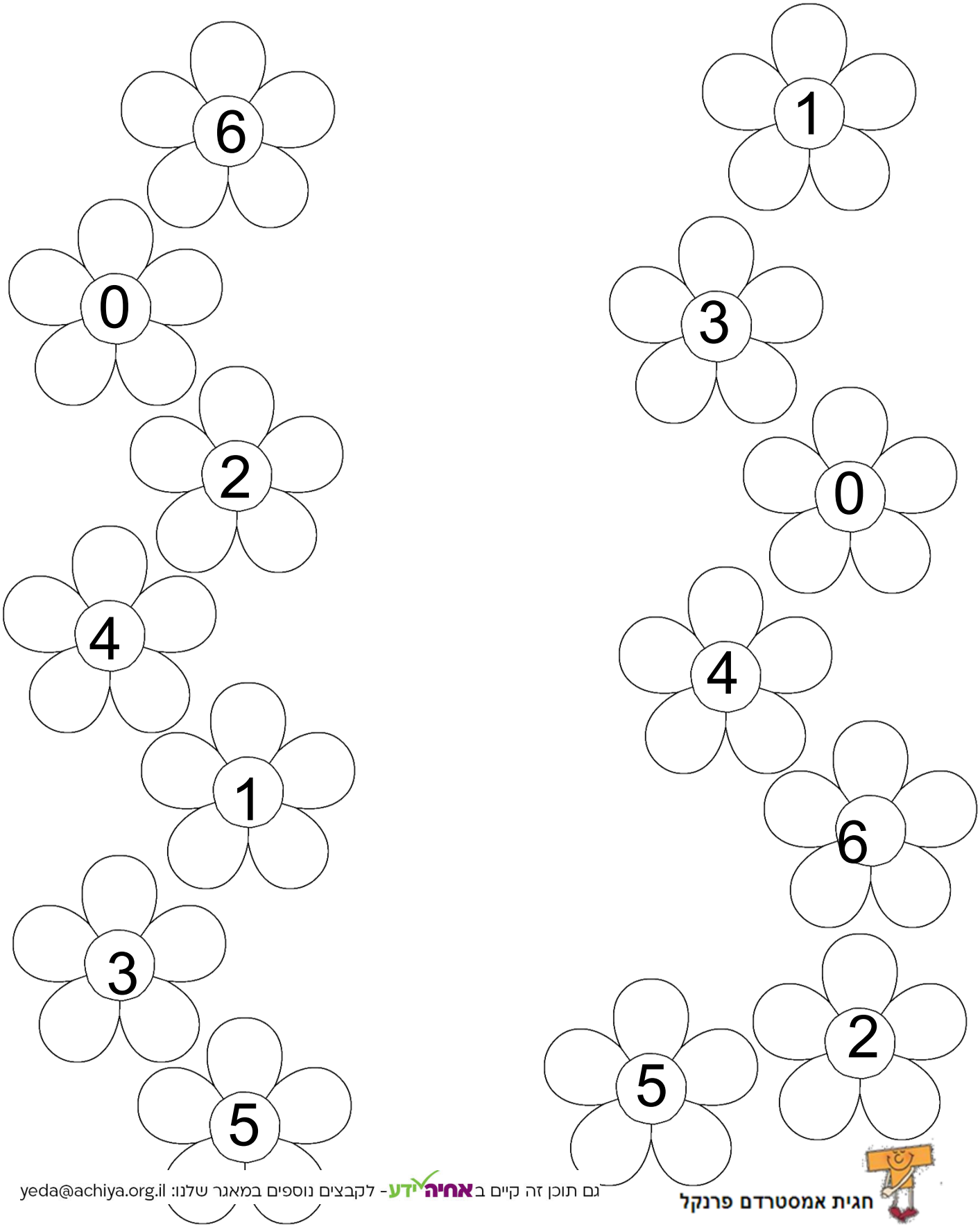

גם תוכן זה קיים ב אחיה ידע - לקבצים נוספים במאגר שלנו: yeda@achiya.org.il
חגית אמסטרדם פרנקל

האפרוח מחזיק פרח ורוצה לקטוף עוד פרחים.
הוסיפו לו פרחים וכתבו תרגיל

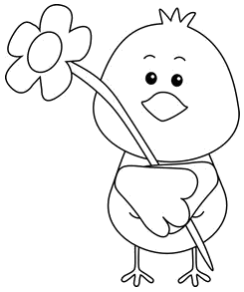

□ + □ = □

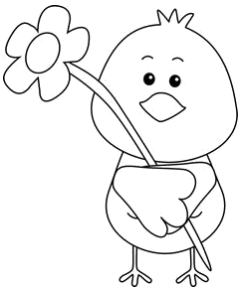

□ + □ = □

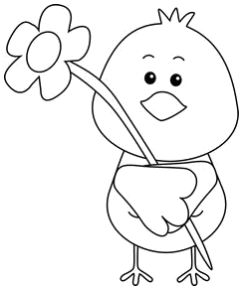

□ + □ = □

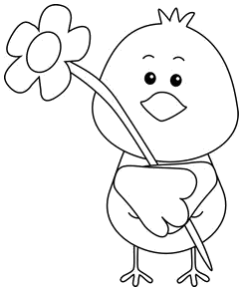

□ + □ = □

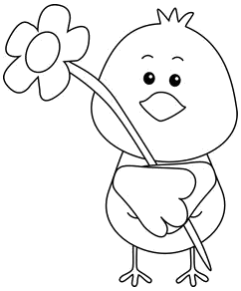

□ + □ = □

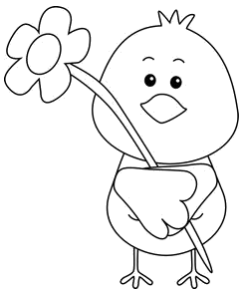

□ + □ = □

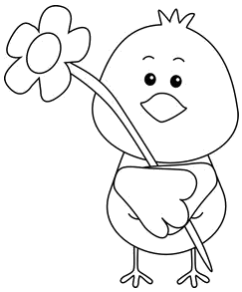

□ + □ = □

גם תוכן זה קיים ב אחיה ידע - לקבצים נוספים במאגר שלנו: yeda@achiya.org.il

< = >

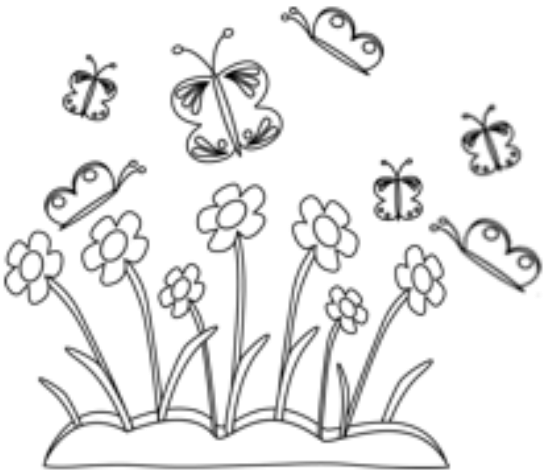

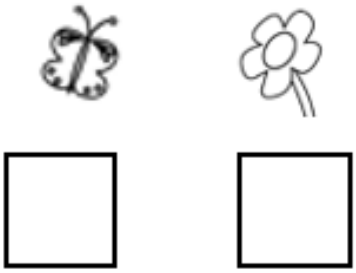

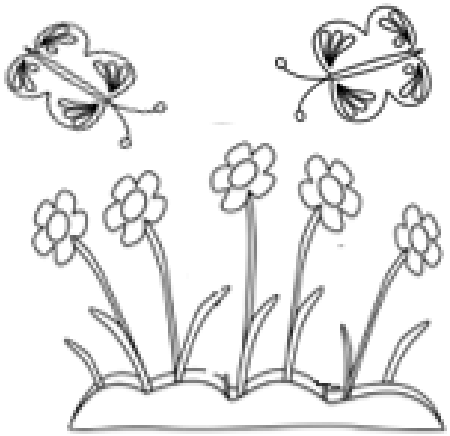

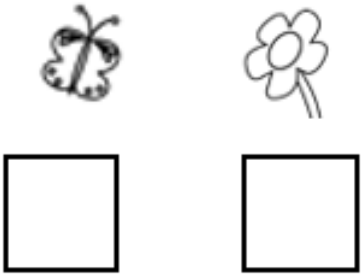

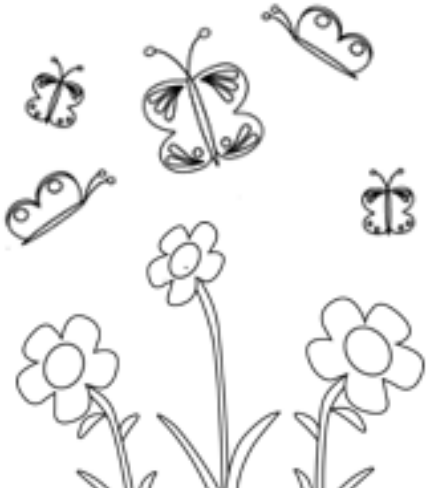

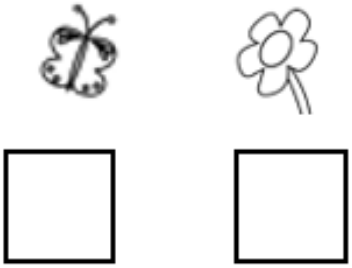

כתבו כמה פרחים וכמה פרפרים

סמנו - יותר, פחות, שווה (1)

< = >

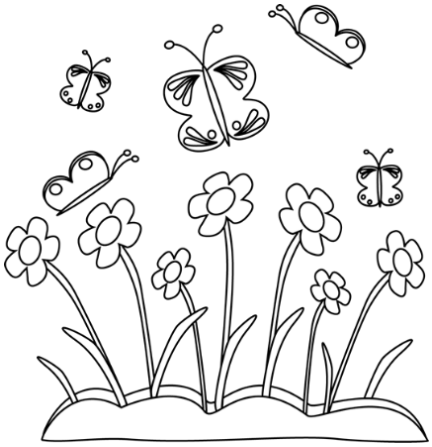

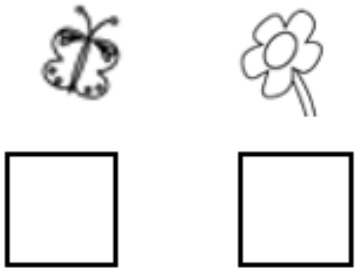

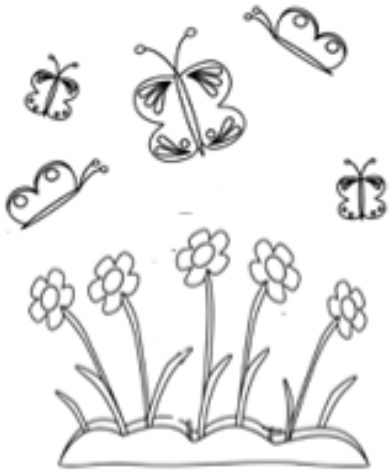

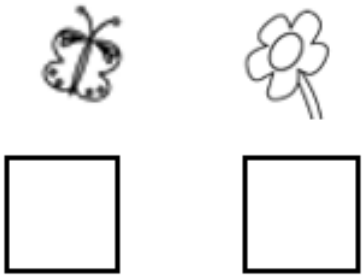

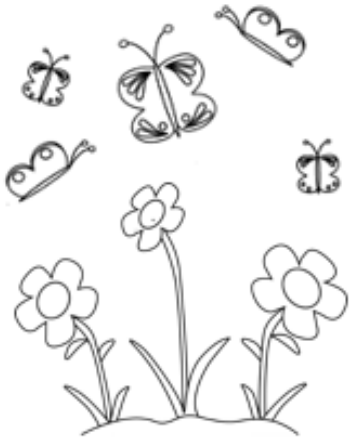

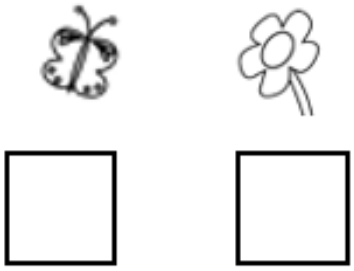

כתבו כמה פרחים וכמה פרפרים

סמנו - יותר, פחות, שווה (2)

בכמה יותר?

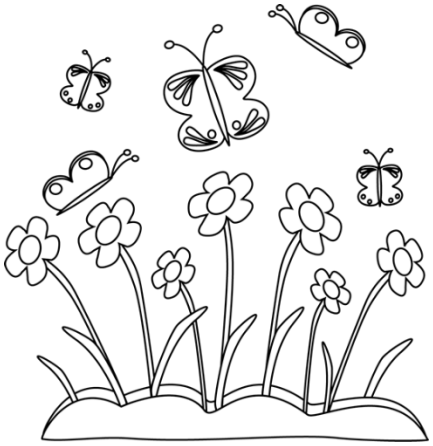

הפרפרים עפו אל הפרחים. אך, מי נותר לבד?

כמה פרחים? ☐ כמה פרפרים? ☐

מתחו קו מפרפר אל פרח

מה יש יותר? הקיפו בעיגול

בכמה? ☐

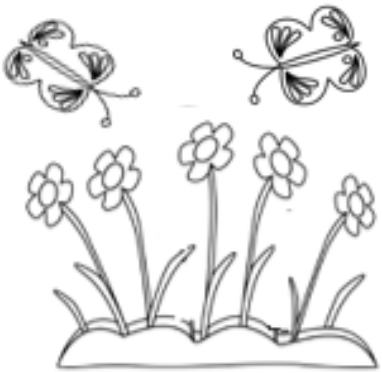

כמה פרחים? ☐ כמה פרפרים? ☐

מתחו קו מפרפר אל פרח

מה יש יותר? הקיפו בעיגול

בכמה? ☐

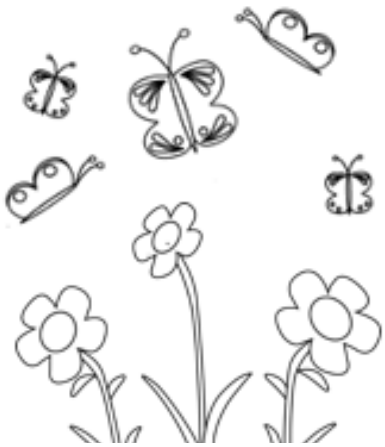

כמה פרחים? ☐ כמה פרפרים? ☐

מתחו קו מפרפר אל פרח

מה יש יותר? הקיפו בעיגול

בכמה? ☐

גם תוכן זה קיים ב אחיה ידע - לקבצים נוספים במאגר שלנו: yeda@achiya.org.il

חגית אמסטרדם פרנקל

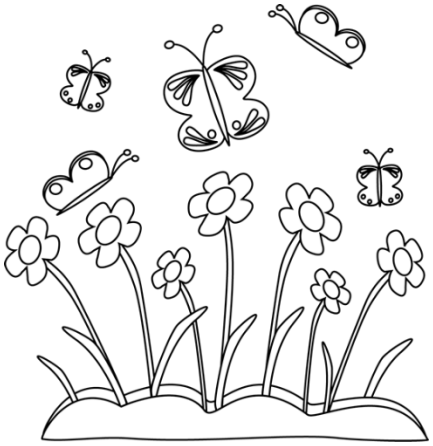

בכמה פחות?
הפרפרים עפו אל הפרחים. אך, מי נותר לבד?

כמה פרחים? ☐ כמה פרפרים? ☐

מתחו קו מפרפר אל פרח

מה יש פחות? הקיפו בעיגול

בכמה? ☐

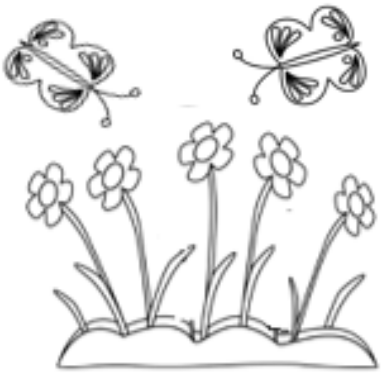

כמה פרחים? ☐ כמה פרפרים? ☐

מתחו קו מפרפר אל פרח

מה יש פחות? הקיפו בעיגול

בכמה? ☐

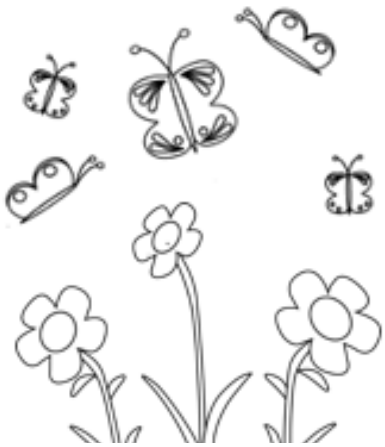

כמה פרחים? ☐ כמה פרפרים? ☐

מתחו קו מפרפר אל פרח

מה יש פחות? הקיפו בעיגול

בכמה? ☐

גם תוכן זה קיים ב אחיה ידע - לקבצים נוספים במאגר שלנו: yeda@achiya.org.il
חגית אמסטרדם פרנקל

השלימו את הסדרות

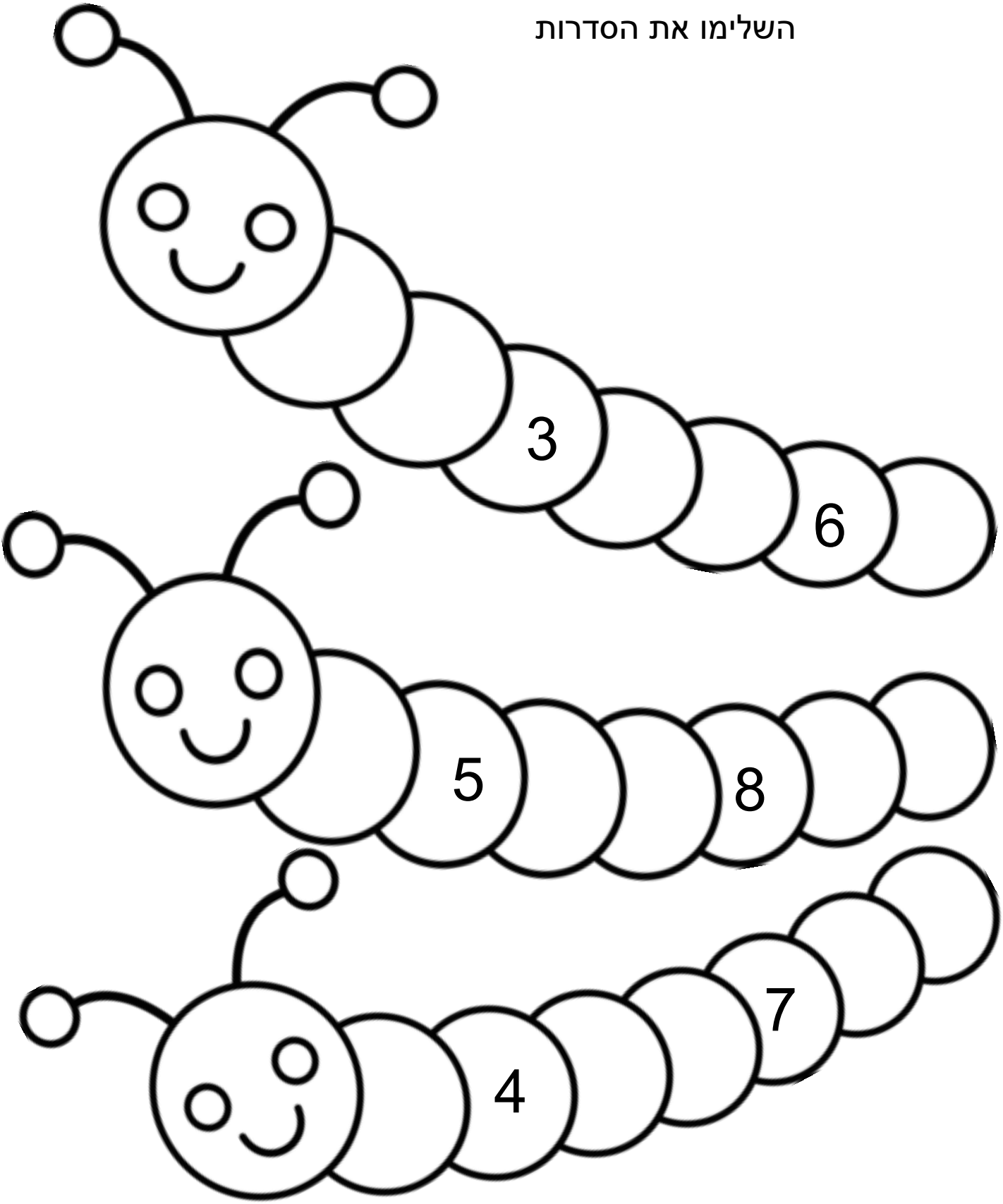

פתרו את התרגילים וצבעו לפי התוצאה

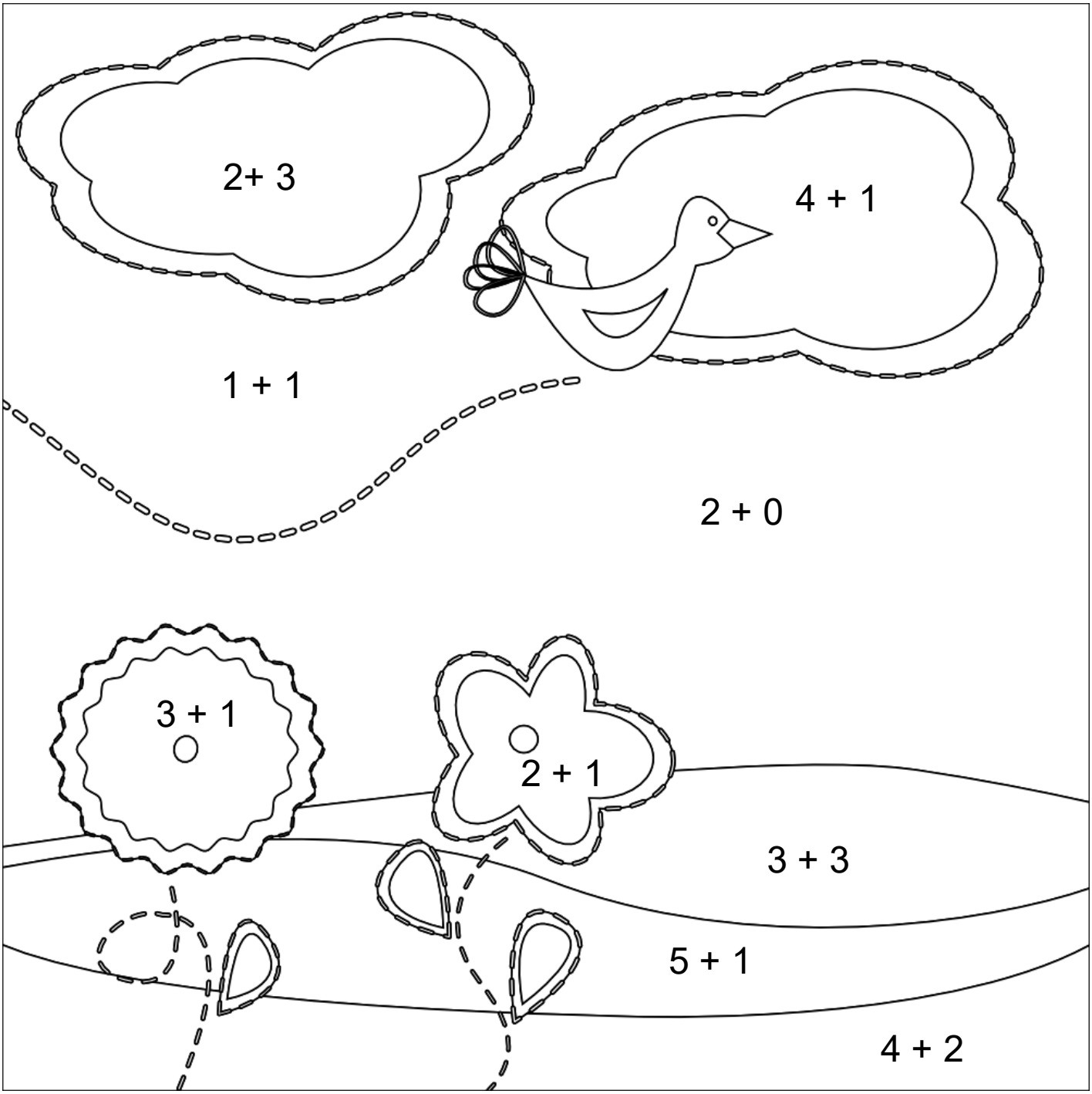

6 ירוק 5 אפור 4 אדום 3 צהוב 2 תכלת

פתרו את התרגילים וצבעו לפי התוצאה

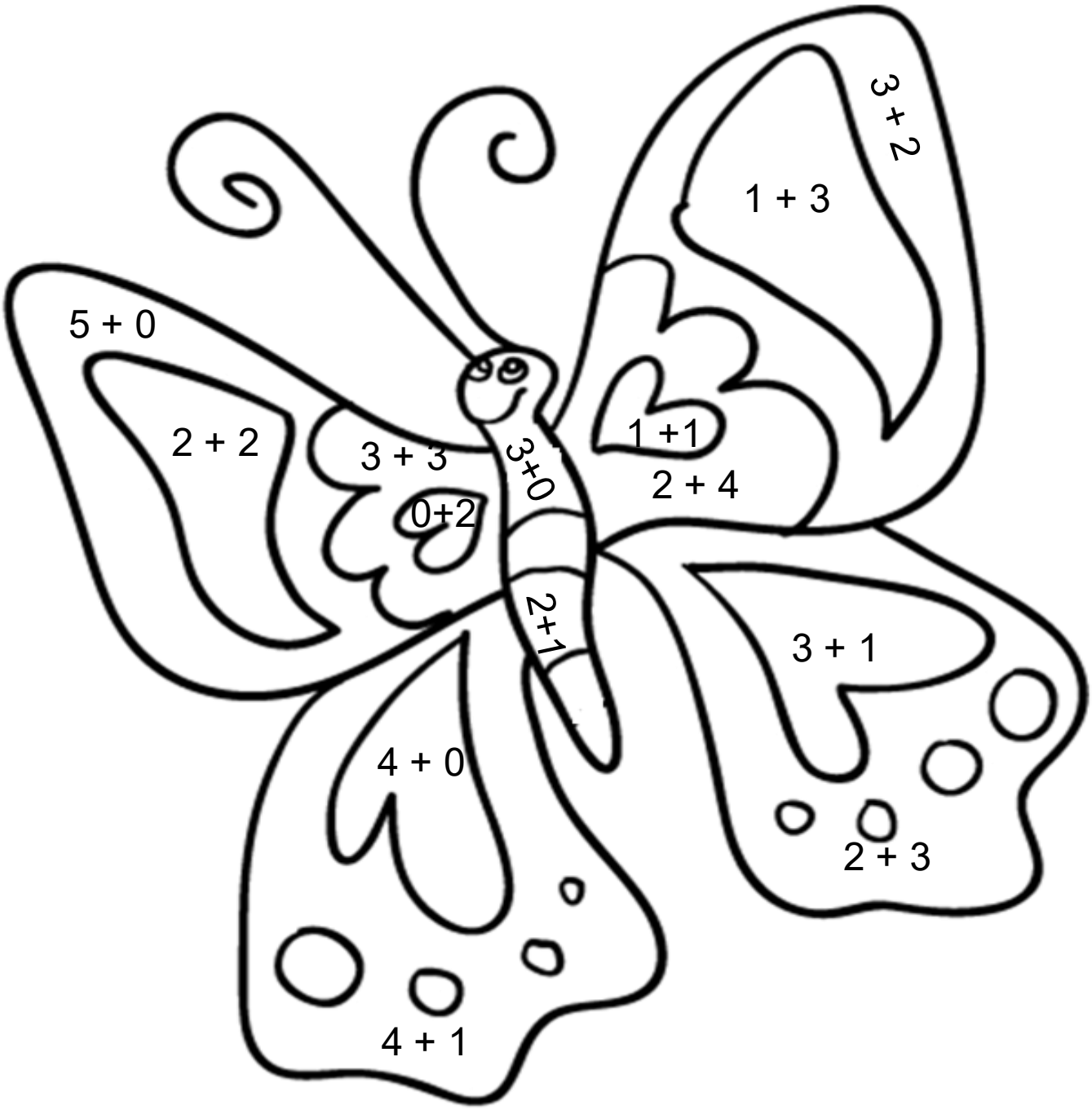

2 אדום 3 סגול 4 צהוב 5 כחול 6 ירוק