בס"ד

הורדת אי זוגי מאי זוגי

מחקי מהתבנית את מספר העיגולים שהורידו בבת אחת:

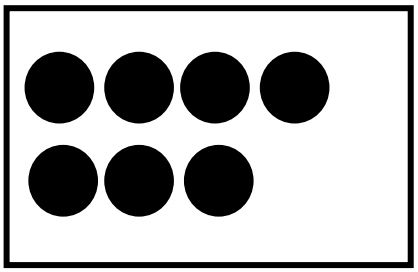

-1

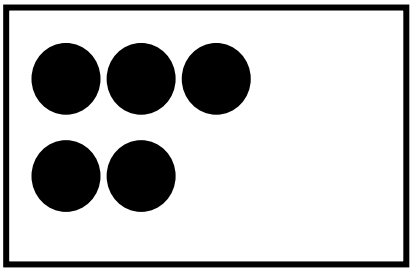

-3

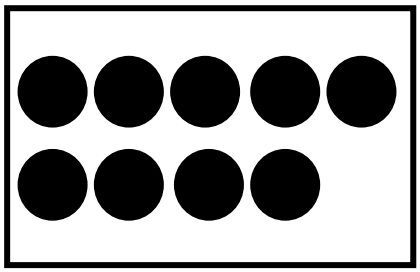

-5

פתרי את התרגילים בעזרת לוח התבניות.

הקיפי את התשובה הנכונה:

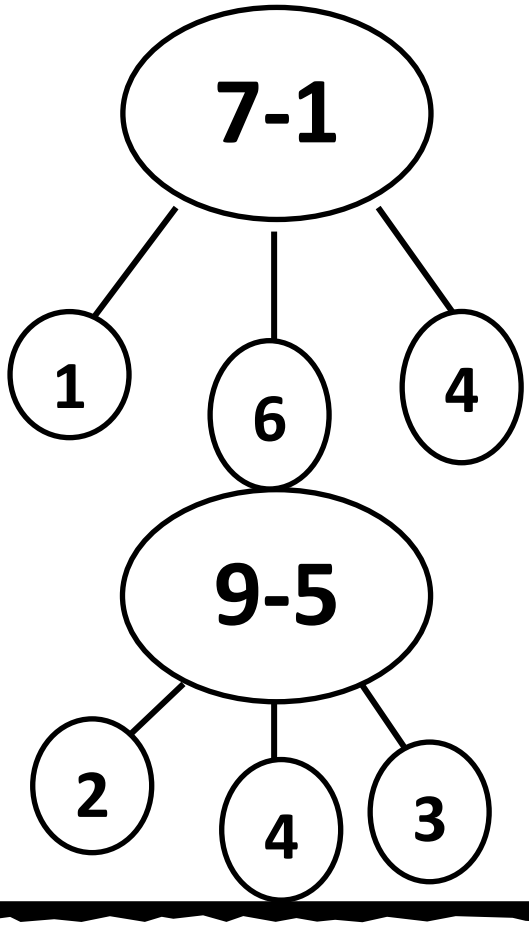

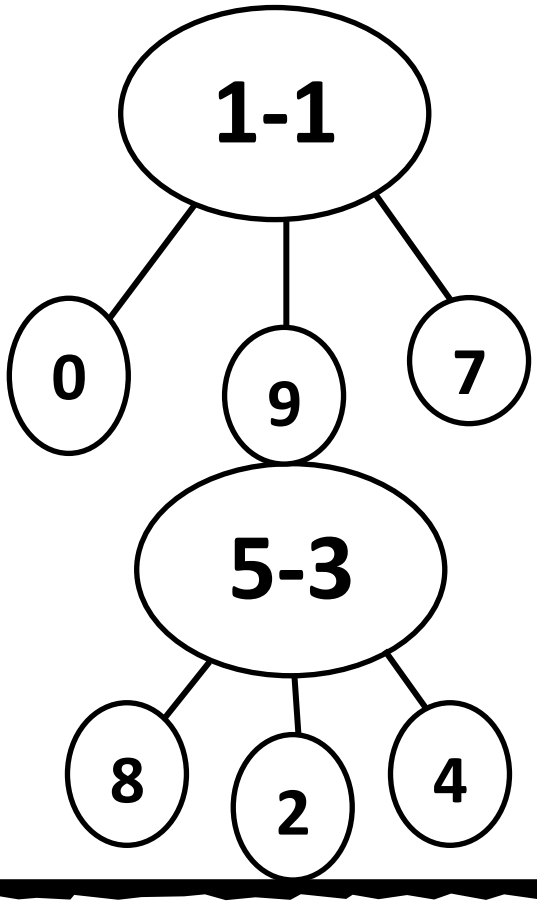

בס"ד

הורדת אי זוגי מאי זוגי

מחקי מהתבנית את מספר העיגולים שהורידו בבת אחת:

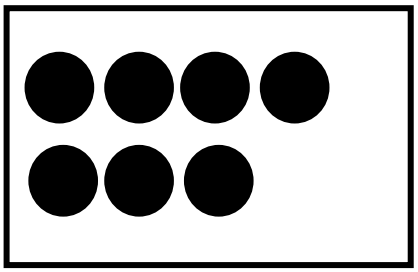

-1

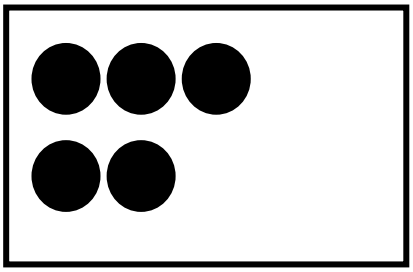

-3

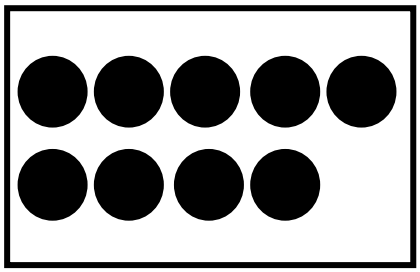

-5

פתרי את התרגילים בעזרת לוח התבניות.

הקיפי את התשובה הנכונה:

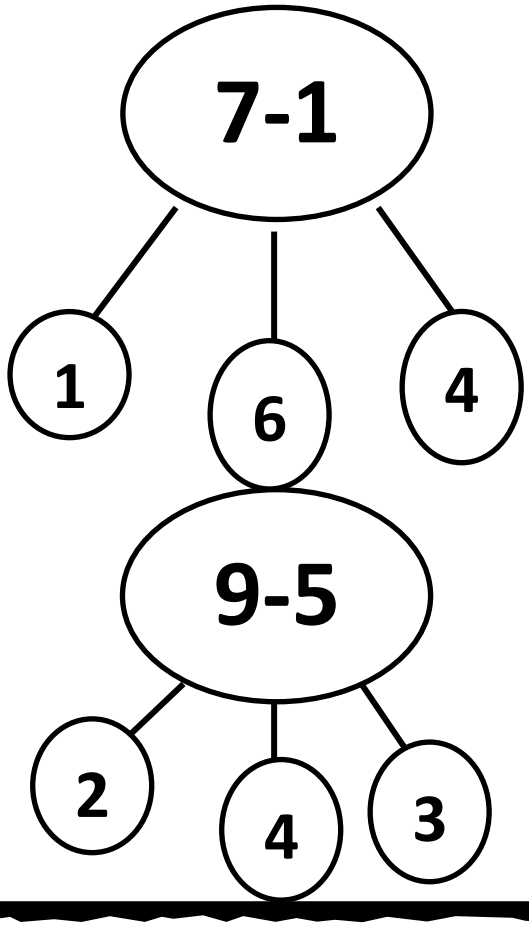

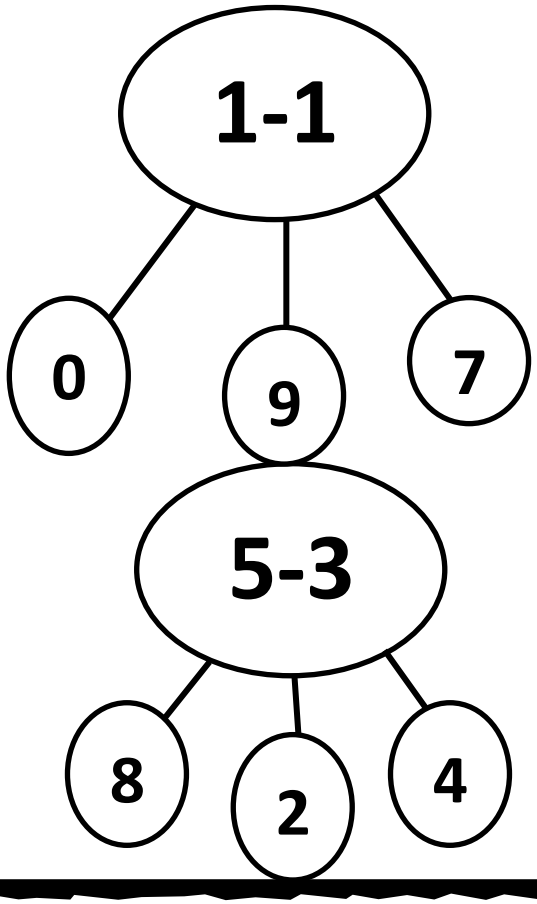